Nombre:

Fecha:

6x140	6x495	6x607
6x141	6x679	6x814
6x912	6x577	6x645
6x173	6x111	6x215

realizado por olesur.com

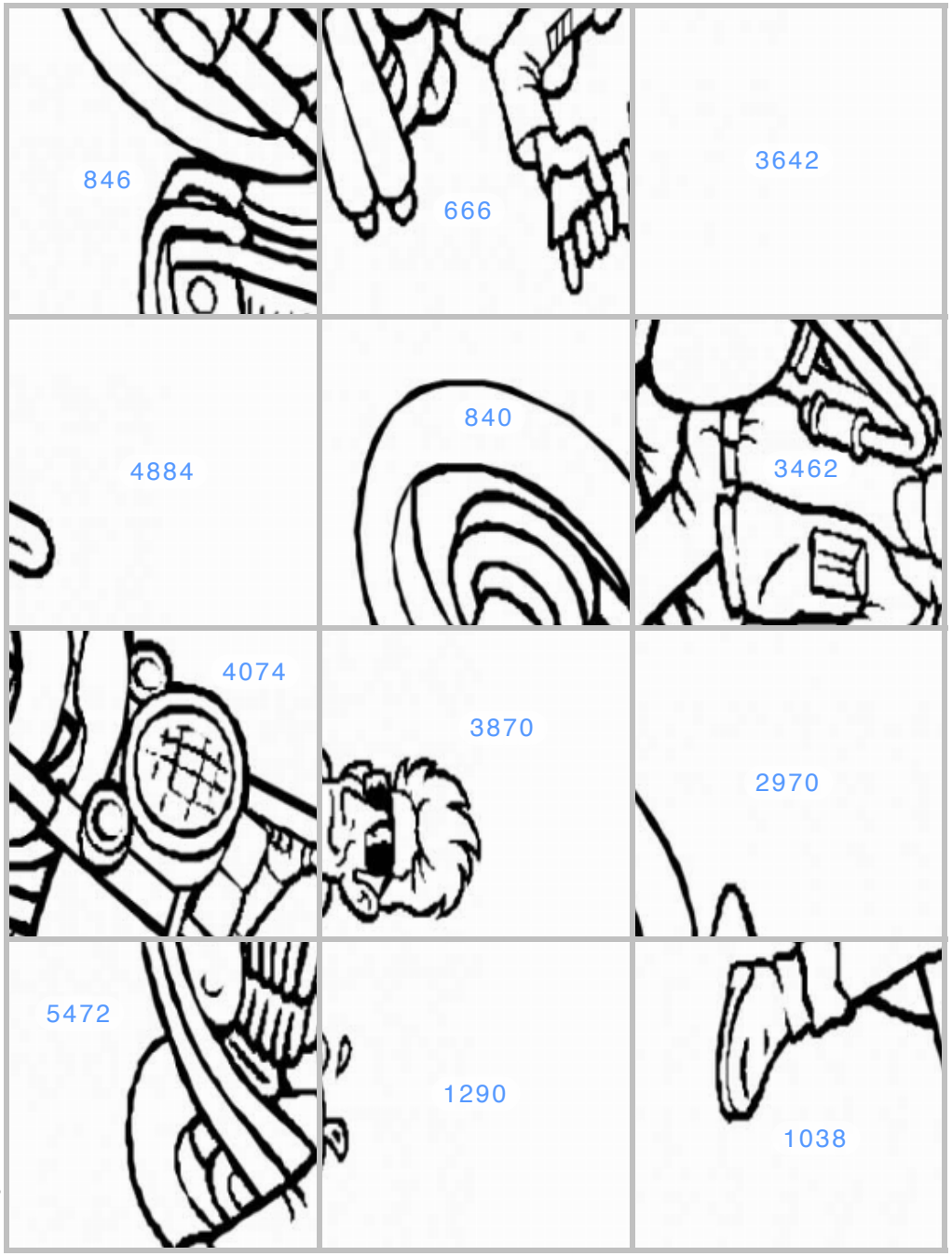

Resuelve el cálculo y coloca donde corresponda.

imagen.